Achsensymmetrie

Eine Figur ist symmetrisch, wenn du sie durch Falten in zwei gleiche Teilfiguren teilen kannst. Diese Faltachse heißt Symmetrieachse.

Zeichne bei den Verkehrszeichen die Symmetrieachse ein!

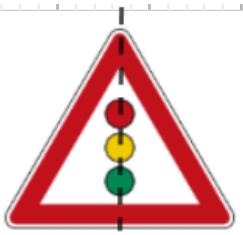

1	0	1

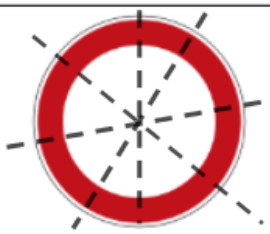

unendlich viele	1	0

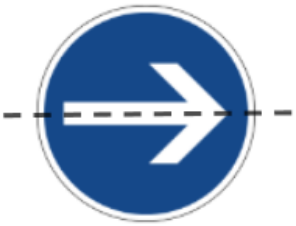

1	3	4

Zeichne bei den geometrischen Figuren die Symmetrieachse(n) ein!

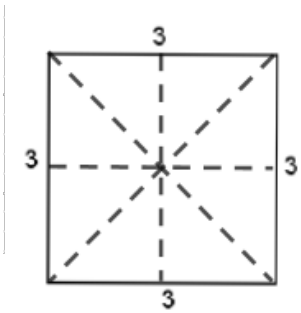

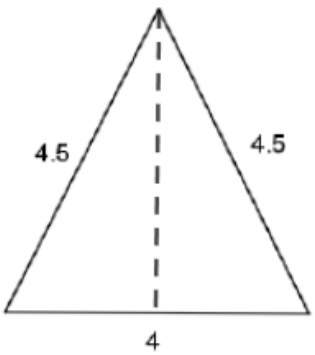

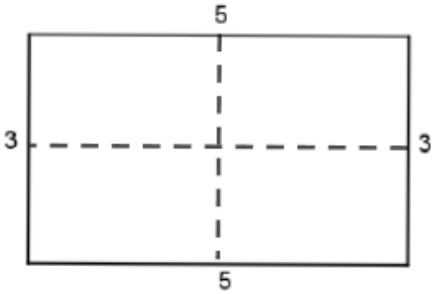

Ergänze zu symmetrischen Figuren!

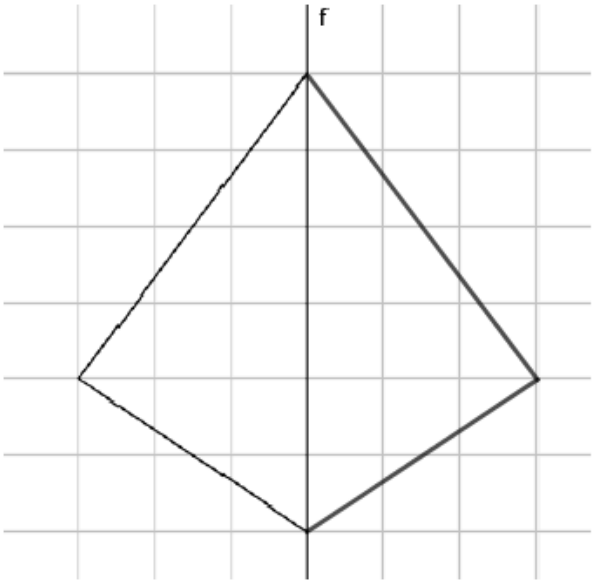

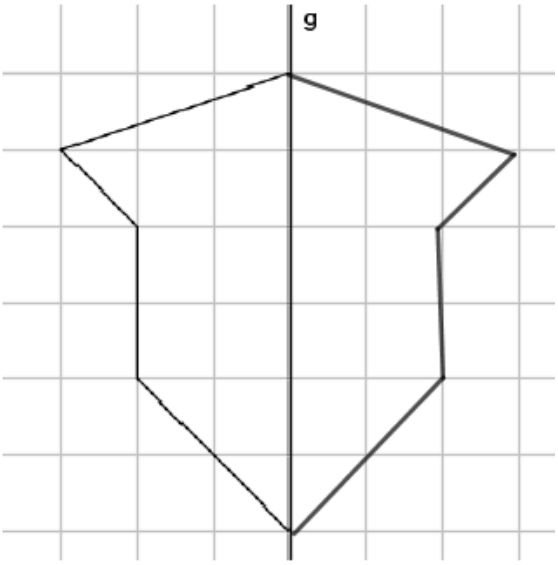

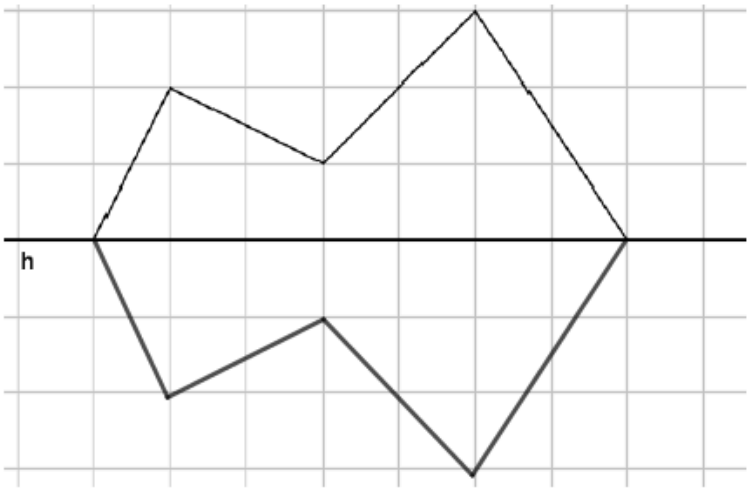

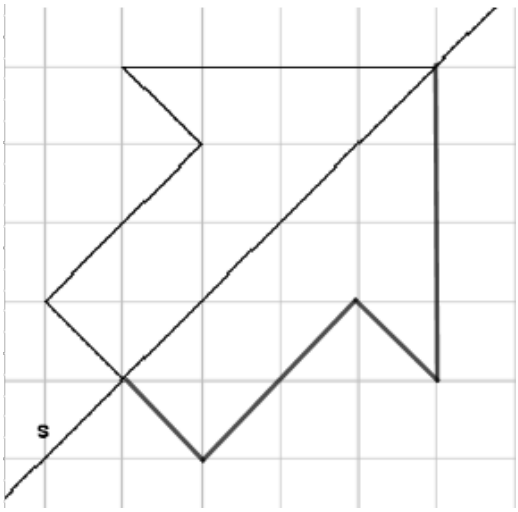